Chapitre 3 : Equations et problèmes de degré 2

NOM et PRENOM : .....

Il faut tout justifier et expliquer !

1. Résolvez les équations suivantes (donnez l'ensemble solution) :

a. $x^2 - 16x + 63 = 0$

b. $3x^2 - 4x + 5 = 0$

c. $7x^2 + 12x - 19 = 0$

d. $(2x + 5)(x - 1) = 11(5 - x)$

e. $\frac{1}{3}x^2 - \frac{7}{6}x + 1 = 0$

2. La somme des carrés de deux nombres entiers consécutifs est 1013. Quels sont ces deux nombres ?

3. L'aire d'un carré double lorsque l'on augmente son côté de 3m. Quelle est la longueur du côté de ce carré ? Donnez la valeur exacte, puis arrondie au centième.

4. Un rectangle a un périmètre de 296m et une aire de 5412m^2. Combien mesurent les côtés ?